دفترچه ریاضی
پیش دبستان روزبه

معرفی اجزای ساعت

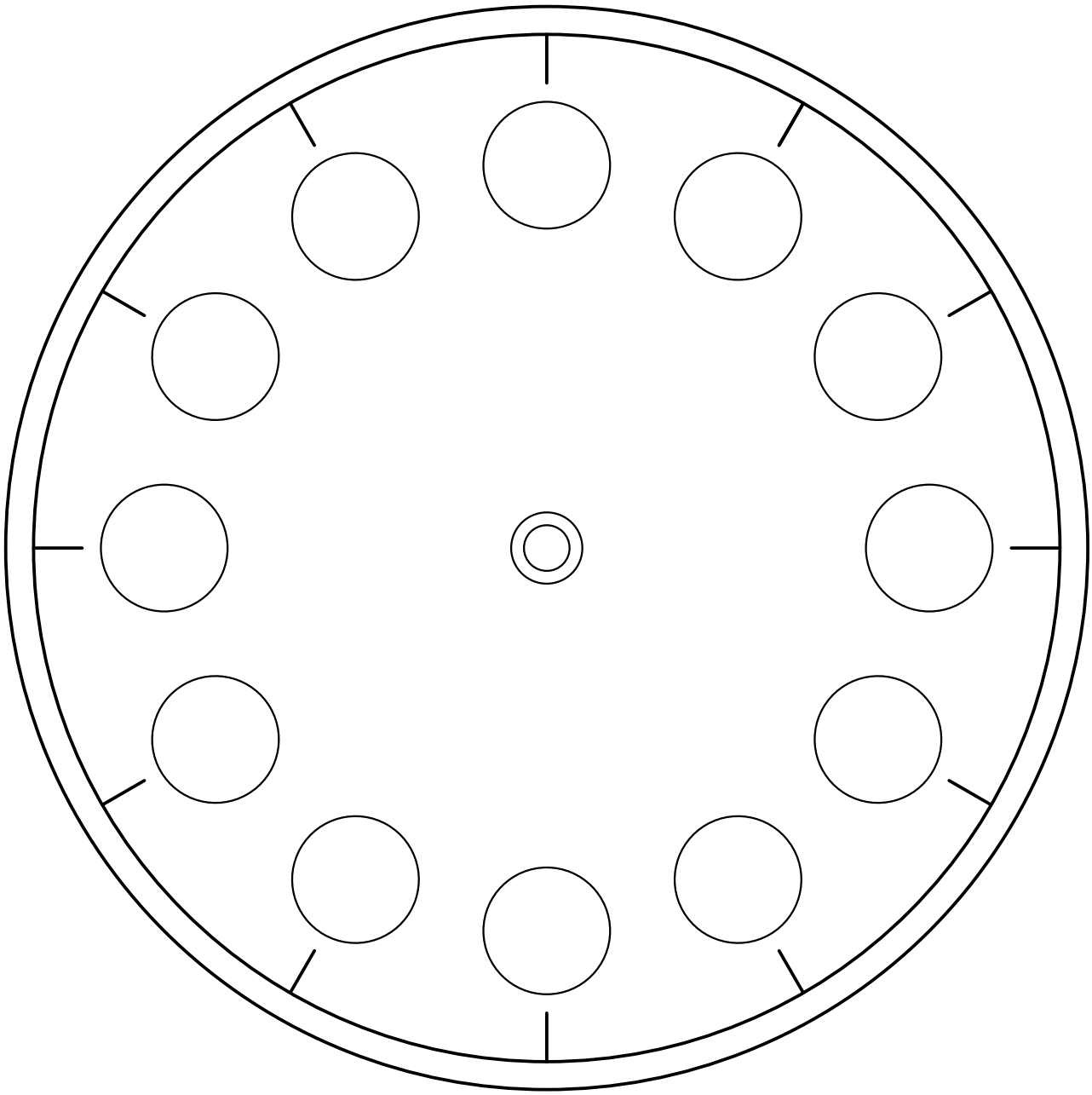

پسرم، این یک ساعت آنالوگ است. در هر دایره عدد مناسب رو قرار بده و یک عقربه کوچک (قرمز رنگ) و یک عقربه بزرگ (آبی رنگ) برای ساعت رسم کن.

مفهوم دقیقه

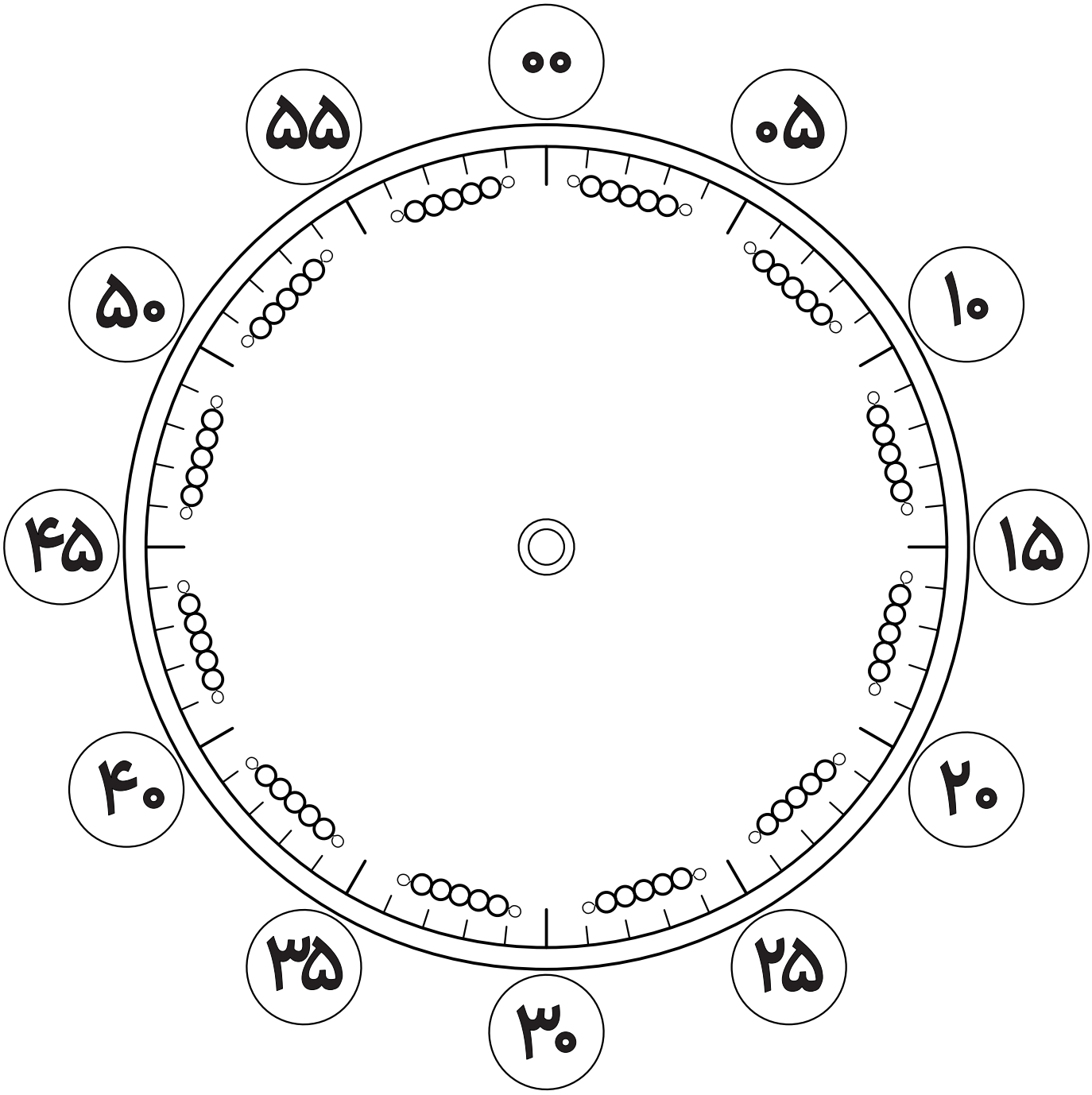

پسر عزیزم، میله‌های پنج تایی را رنگ کن (آبی روشن). ساعت را عددگذاری کن و هر زمانی را که دوست داری با رسم عقربه کوچک (قرمز) و عقربه بزرگ (آبی) رسم کن.

خواندن صحیح زمان

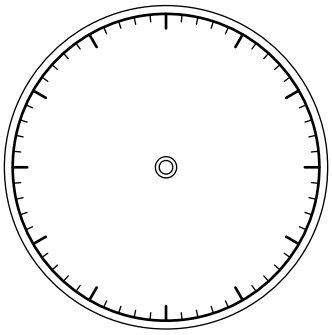

پسرم، هر ساعت را عددگذاری کن، سپس با توجه به کادر زیر زمان صحیح را روی هر ساعت نشان بده.

۳:۰۰

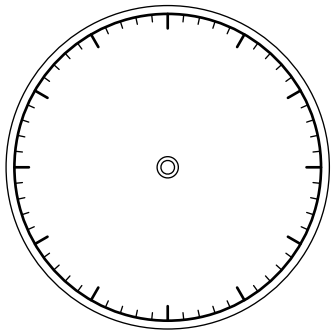

۹:۰۰

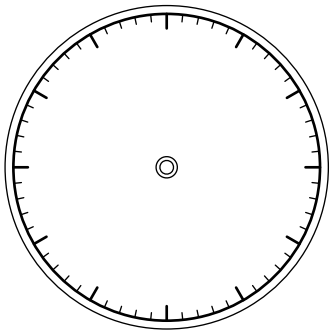

۱:۰۰

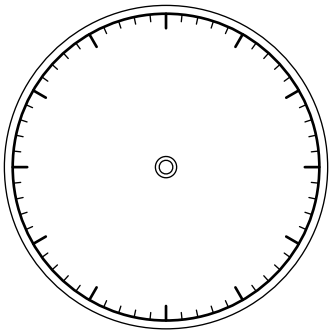

۱۰:۰۰

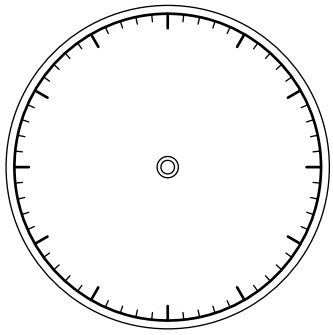

۴:۰۰

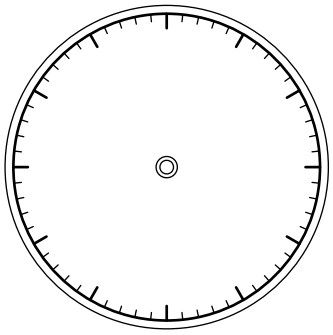

۸:۰۰

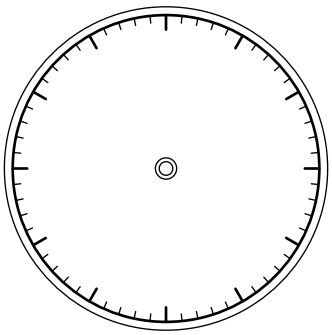

۷:۰۰

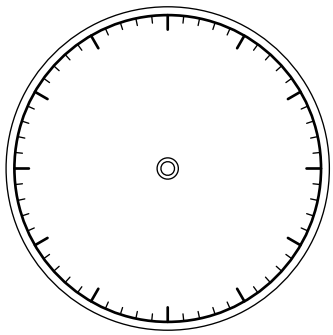

۵:۰۰

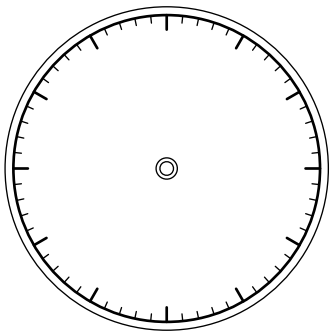

۱۲:۰۰

خواندن و نوشتن صحیح زمان

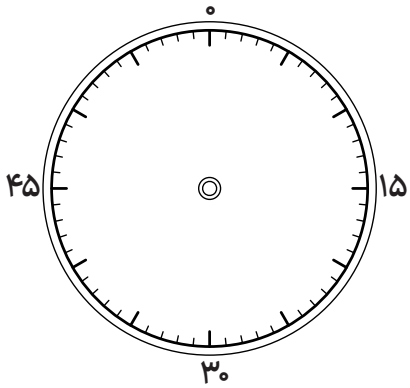

پسرم، هر ساعت را عدد گذاری کن. به کادر زیر توجه کن و زمان صحیح را رسم کن.

۱۰:۱۵

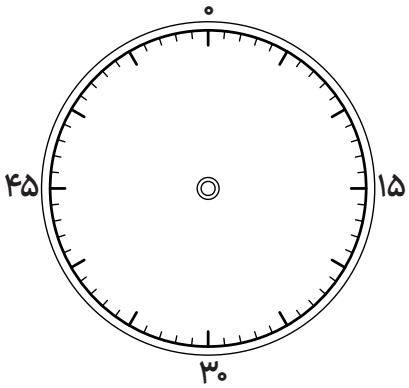

۴:۴۵

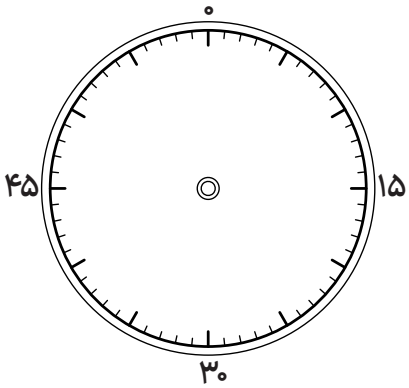

۲:۳۰

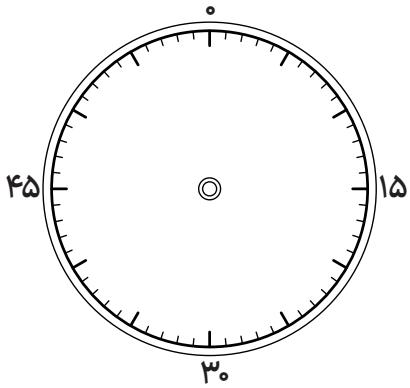

۱۱:۴۵

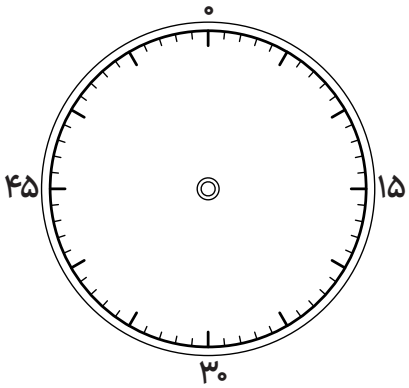

۷:۳۰

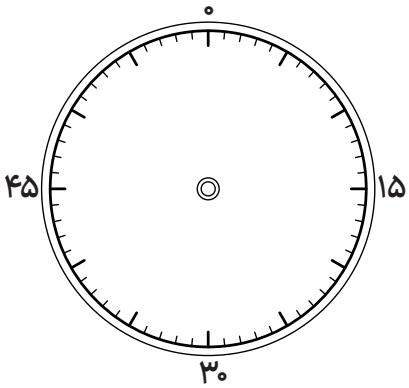

۸:۱۵

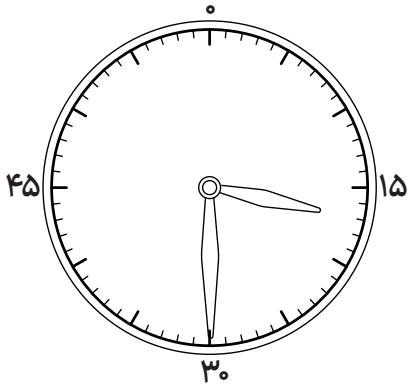

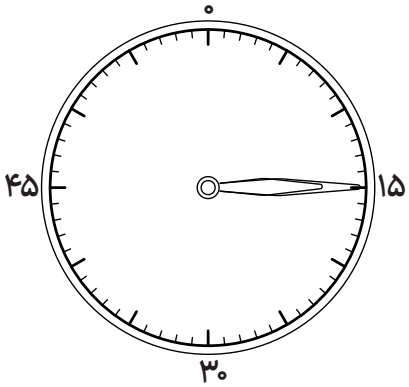

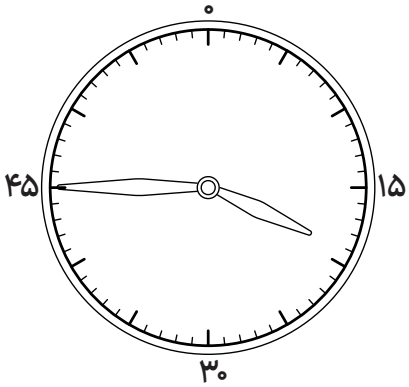

پسرم، به عقربه‌ها توجه کن و زمان را در کادر زیر بنویس.

نُه‌سازی

پسرم طبق مسئله‌های زیر مهره‌ها را رنگ کن و عدد حاصل از جمع را در کادر بنویس.

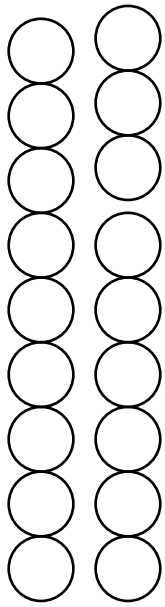

۳ + ۶ =

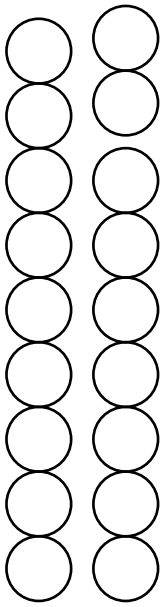

۲ + ۷ =

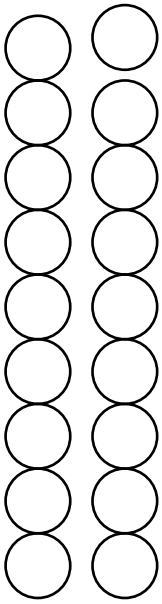

۱ + ۸ =

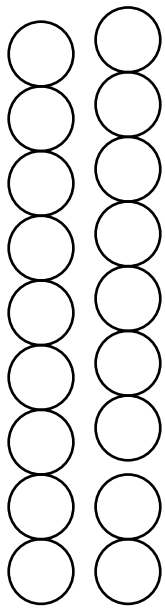

۷ + ۲ =

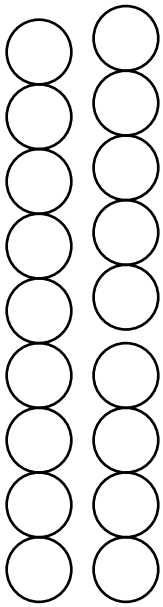

۵ + ۴ =

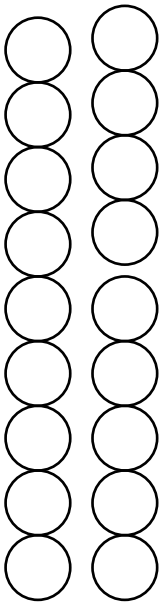

۴ + ۵ =